به نام خدا

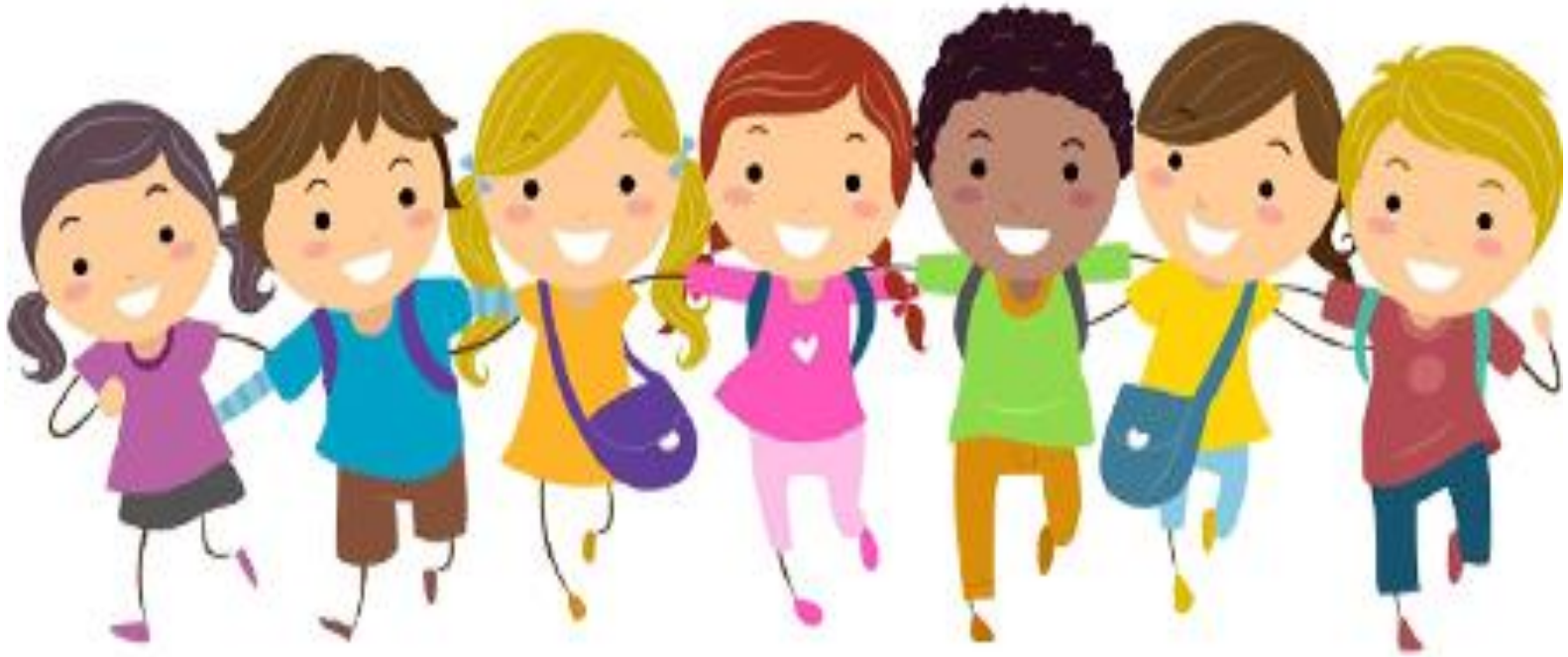

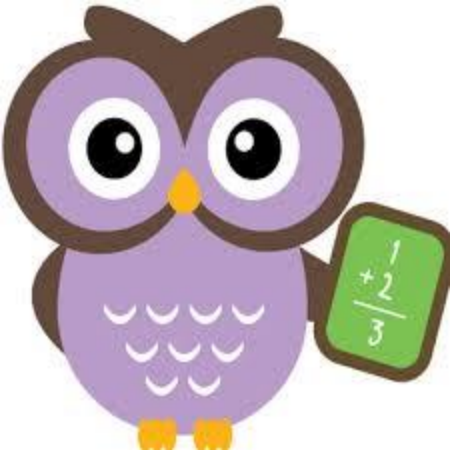

محقق : ملیکا امینی

معلم: سر کار خانم سیدیان

موضوع : ضرب و تقسیم

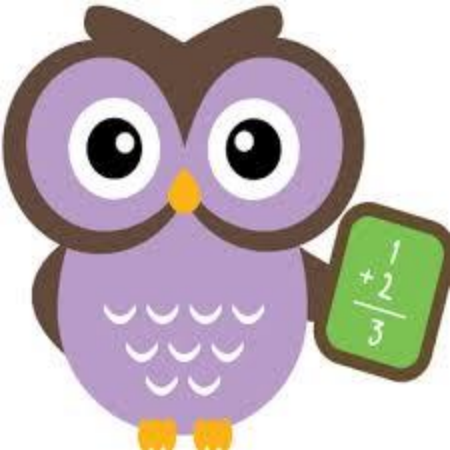

ضرب

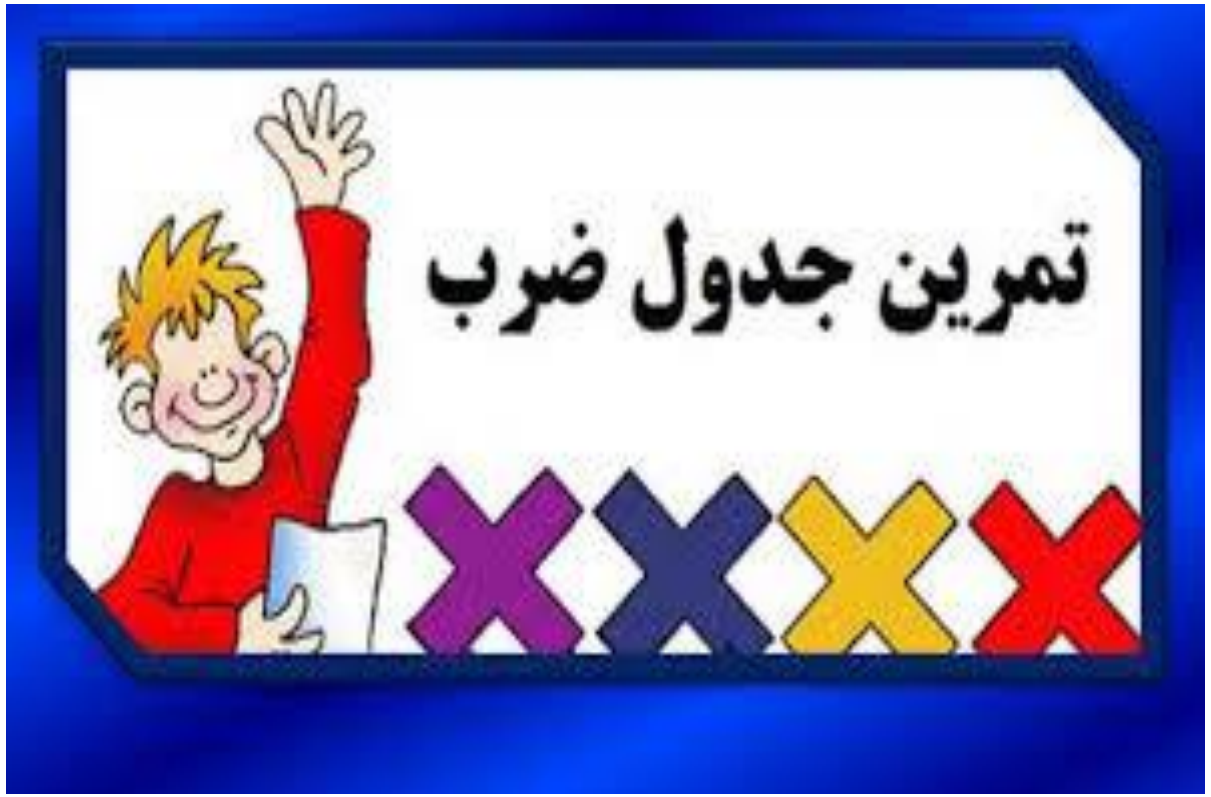

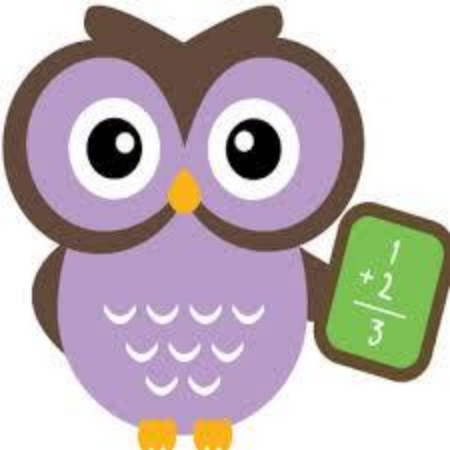

علی چهار بسته ی مداد رنگی دارد. اگر در هر بسته پنج مداد رنگی باشد علی چند مداد رنگی دارد؟

- برای حل این مسله کلاس های اول ودوم که هنوز ضرب رایاد ندارن از+استفاده می کنند
- ۱۶=۴+۴+۴+۴
- اما از کلاس سوم به بعد ما ضرب را یاد می گیریم یعنی چهار ضبدر چهار

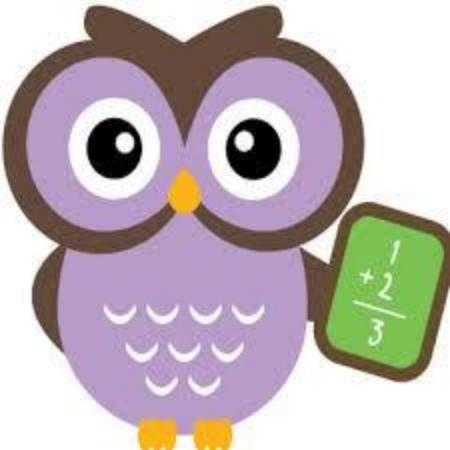

آداب ضرب:ماباید بگیم که مثلا چهار چهار تا یعنی چهار بسته که در هرکدام چهار تا دارد

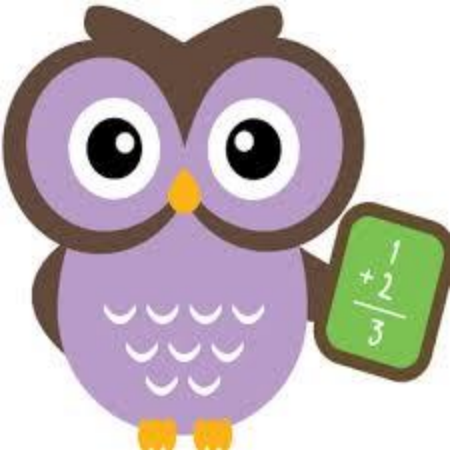

آداب ضرب نه:ضرب نه راه های زیادی دارد که من میخواهم برایتان توزیح بدهم

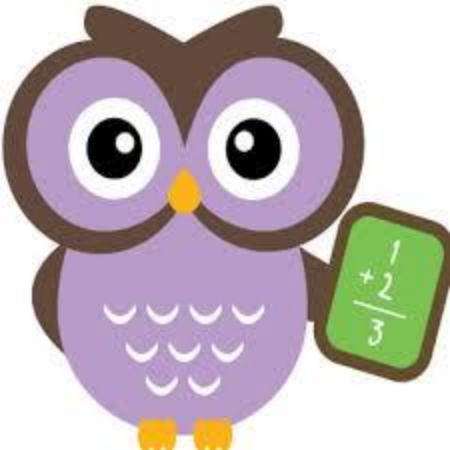

روش اول پایین آوردن انگشت

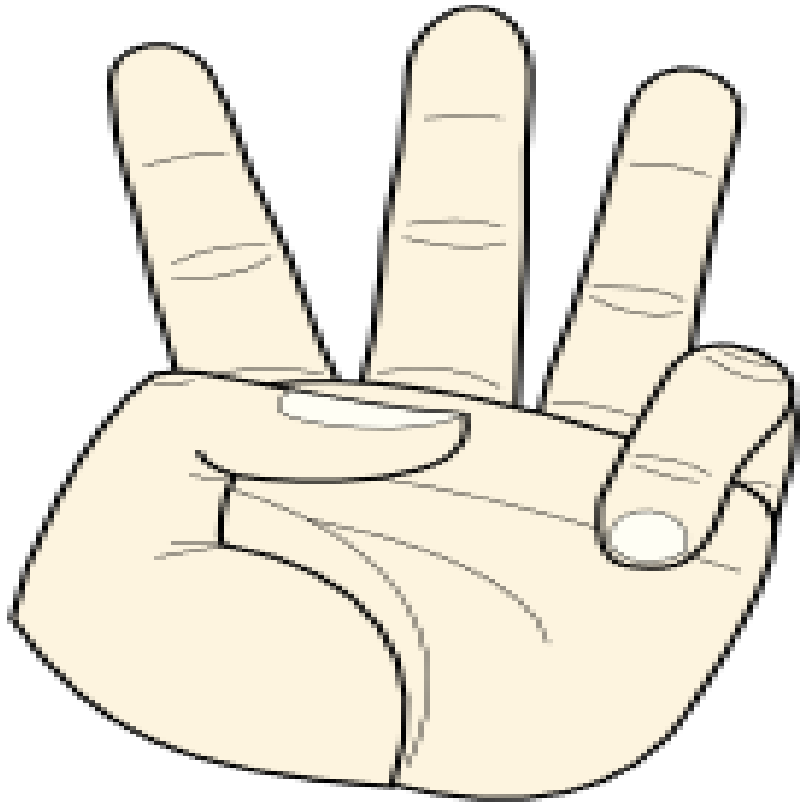

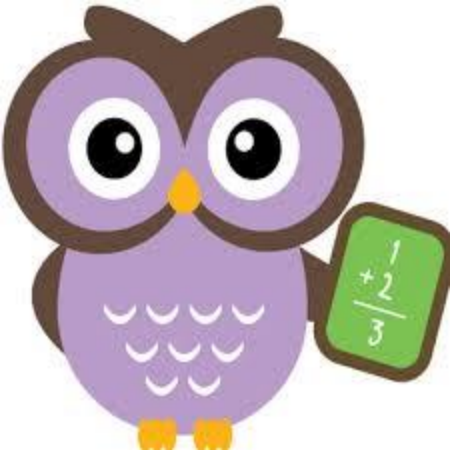

اگر می گوییم سه نه تا جواب : ۲۷

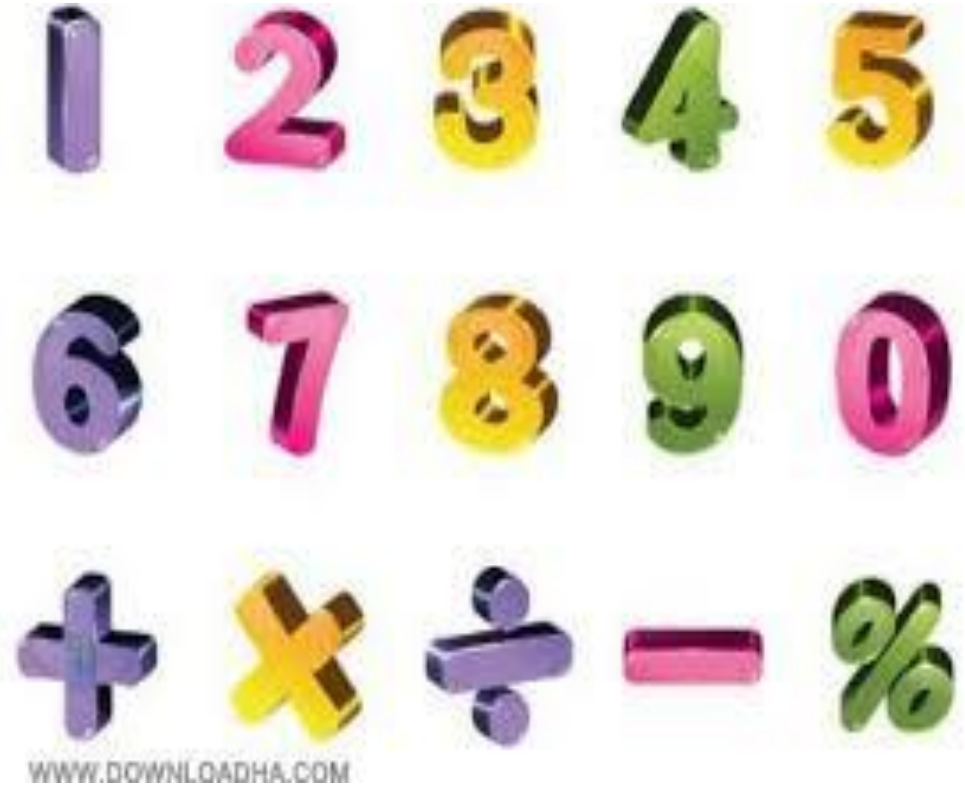

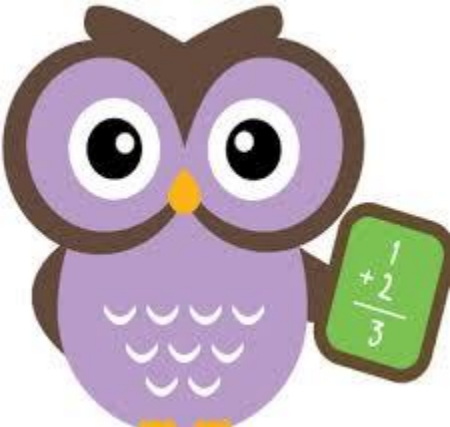

زمان های دور بچه هابه مکتب خانه می رفتند که با گذشت زمان مدرسه و وسایل کمک آموزشی کشف شد

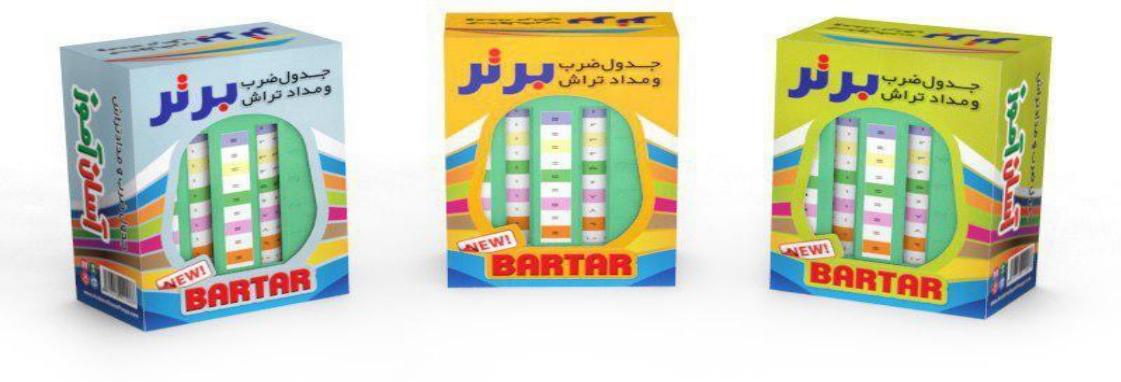

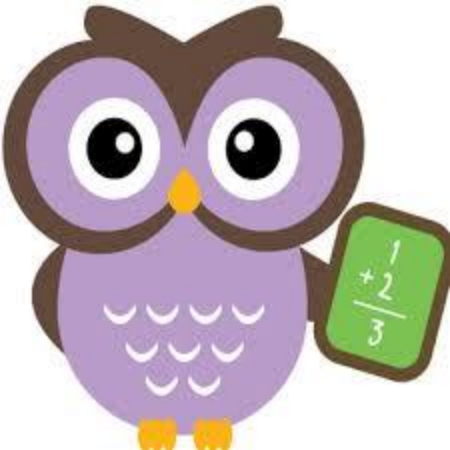

جواب مسله را بگویید دوستان من

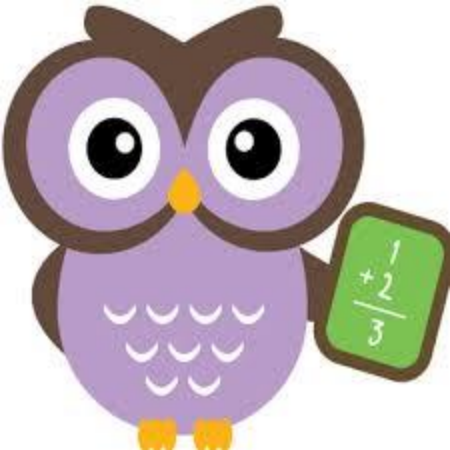

- آلما شش بسته پاک کن داشت که درهرکدام هفت پاک کن دارد.
- آلما چند پاک کن دارد؟

تقسيم

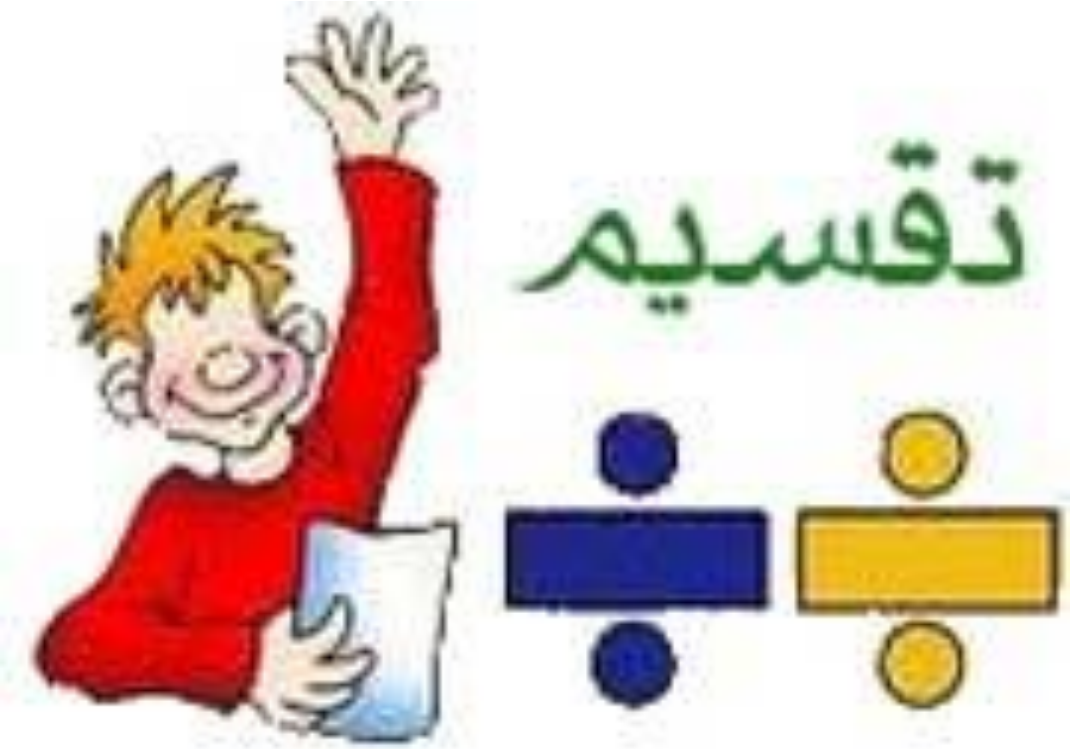

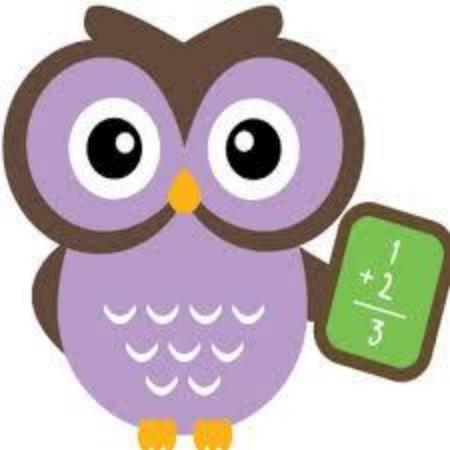

آداب تقسیم:تقسیم دقیقا بر عکس ضرب است

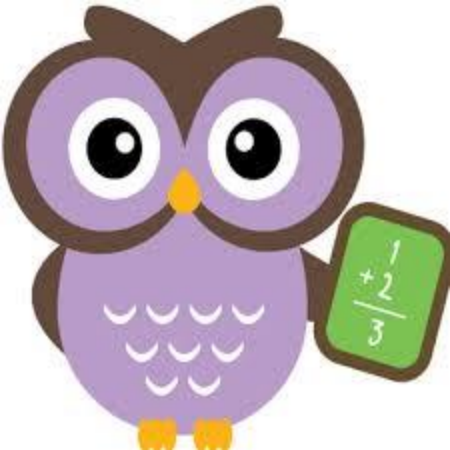

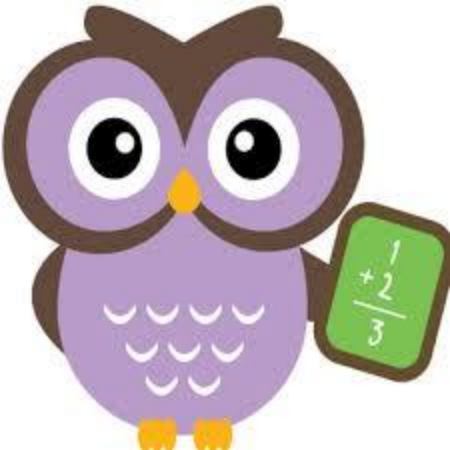

مثال:ملیکا چهار سبد گل دارد درهرسبد شش گل است. اگر چهار گل را به الینا بدهد چند گل برای ملیکا می ماند؟

24/4=6

جدول ضرب ١

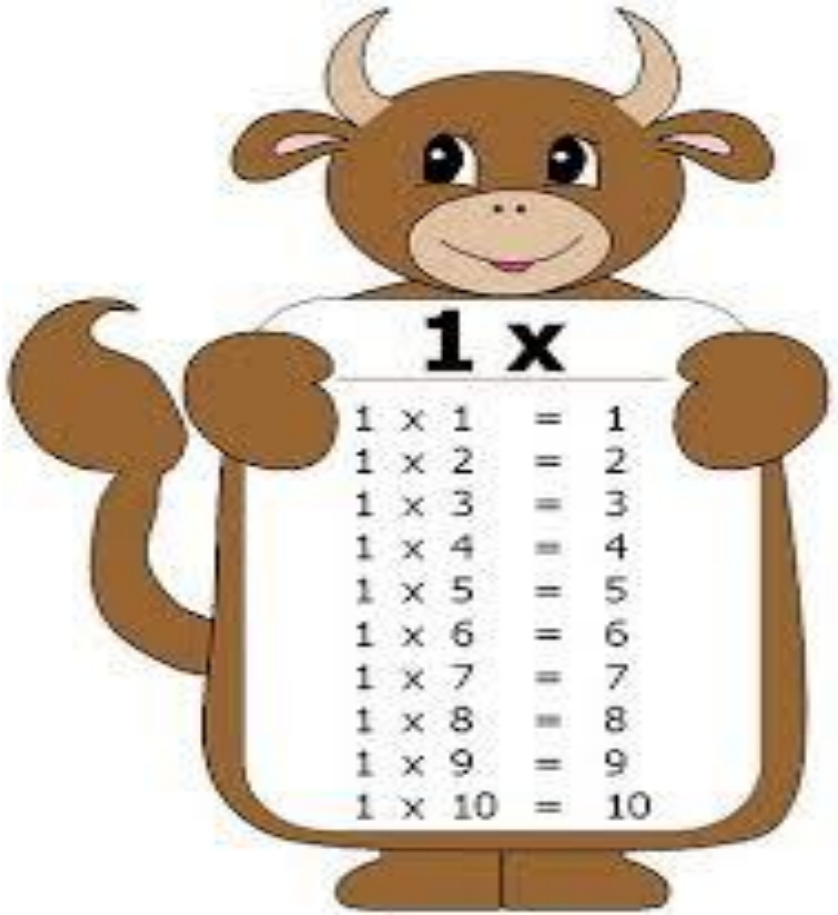

جدول ضرب ٢

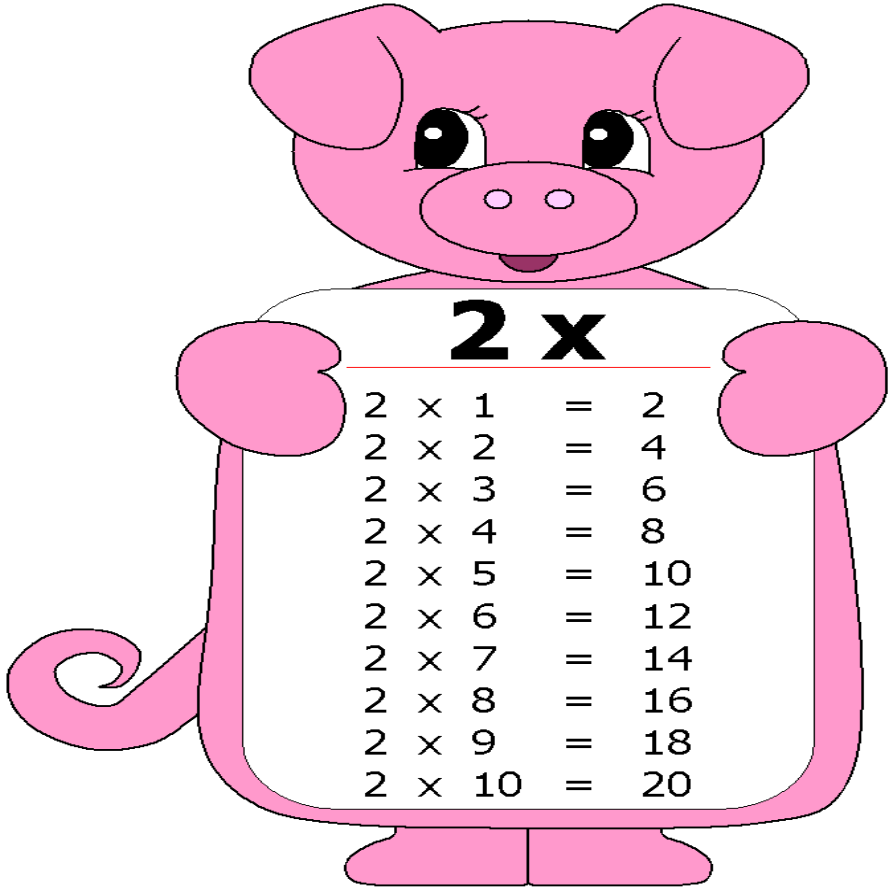

جدول ضرب ٣

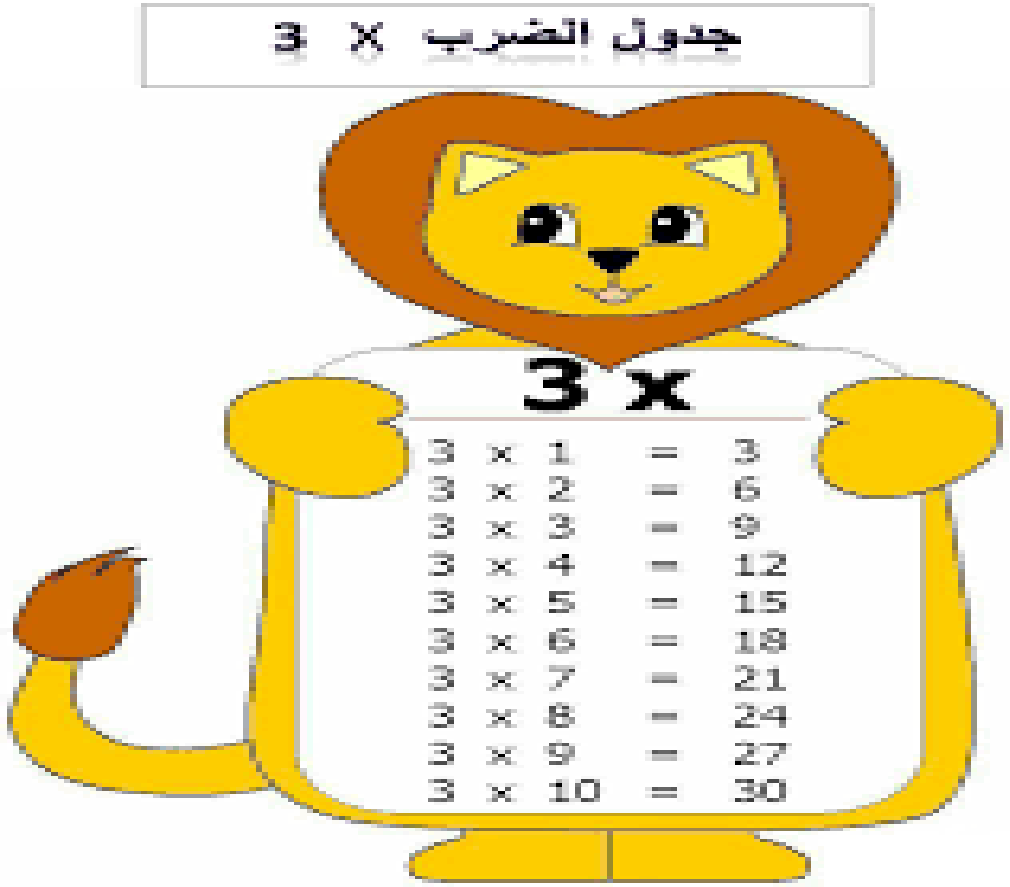
جدول الضرب 3 X
3 x
3 x 1 = 3
3 x 2 = 6
3 x 3 = 9
3 x 4 = 12
3 x 5 = 15
3 x 6 = 18
3 x 7 = 21
3 x 8 = 24
3 x 9 = 27
3 x 10 = 30

جدول ضرب ۴

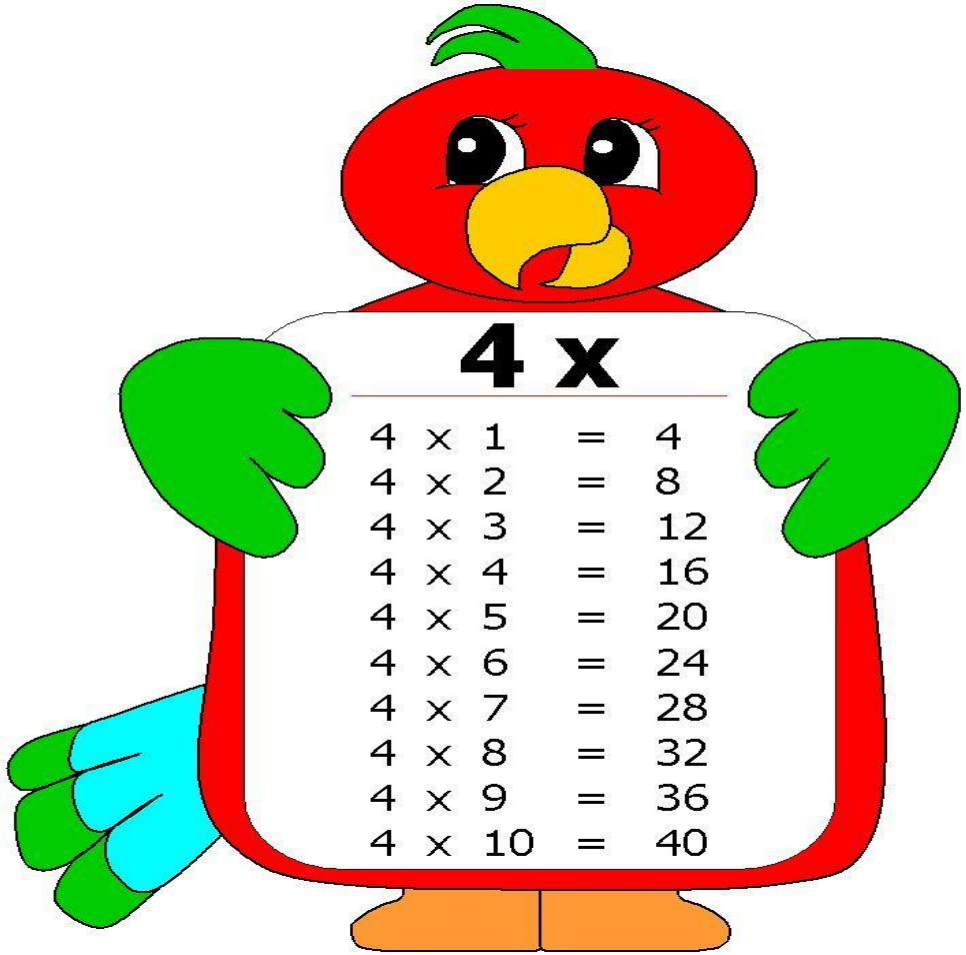
4 x
4 x 1 = 4
4 x 2 = 8
4 x 3 = 12
4 x 4 = 16
4 x 5 = 20
4 x 6 = 24
4 x 7 = 28
4 x 8 = 32
4 x 9 = 36
4 x 10 = 40

جدول ضرب ۵

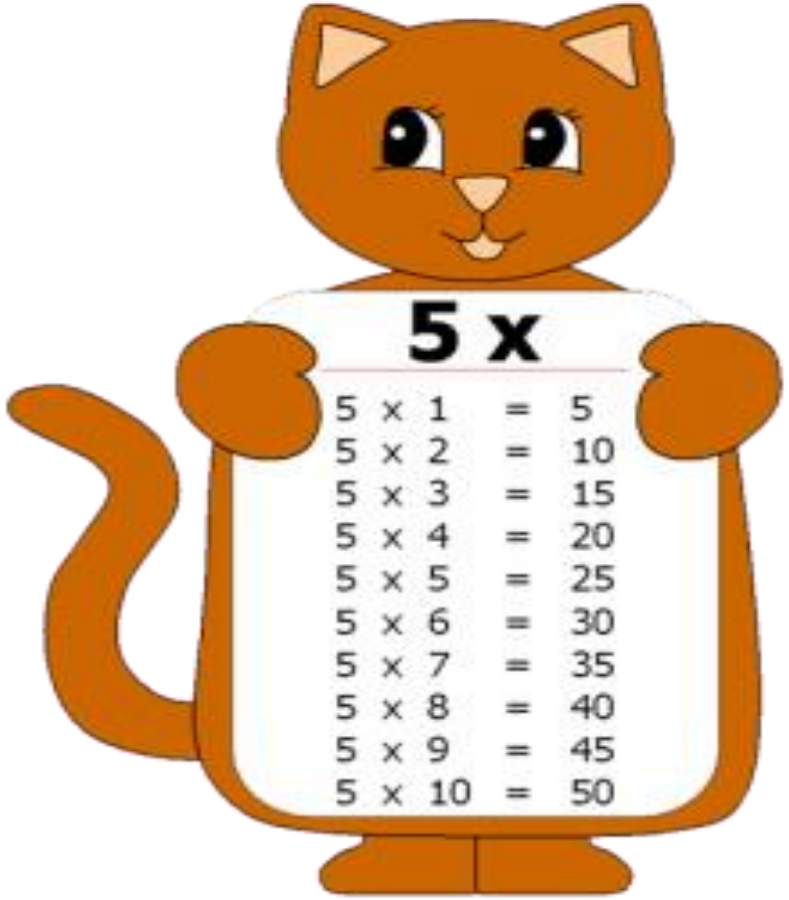
5 x
5 x 1 = 5
5 x 2 = 10
5 x 3 = 15
5 x 4 = 20
5 x 5 = 25
5 x 6 = 30
5 x 7 = 35
5 x 8 = 40
5 x 9 = 45
5 x 10 = 50

جدول ضرب ٦

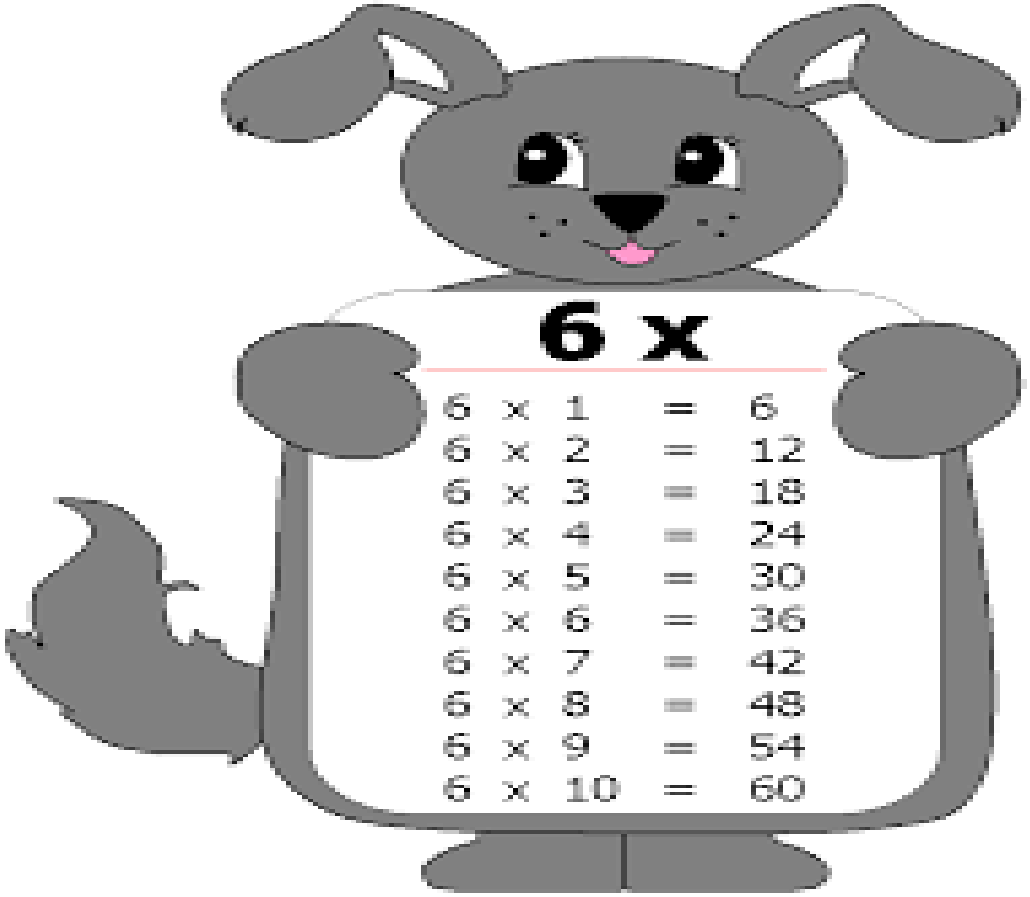

جدول ضرب ٧

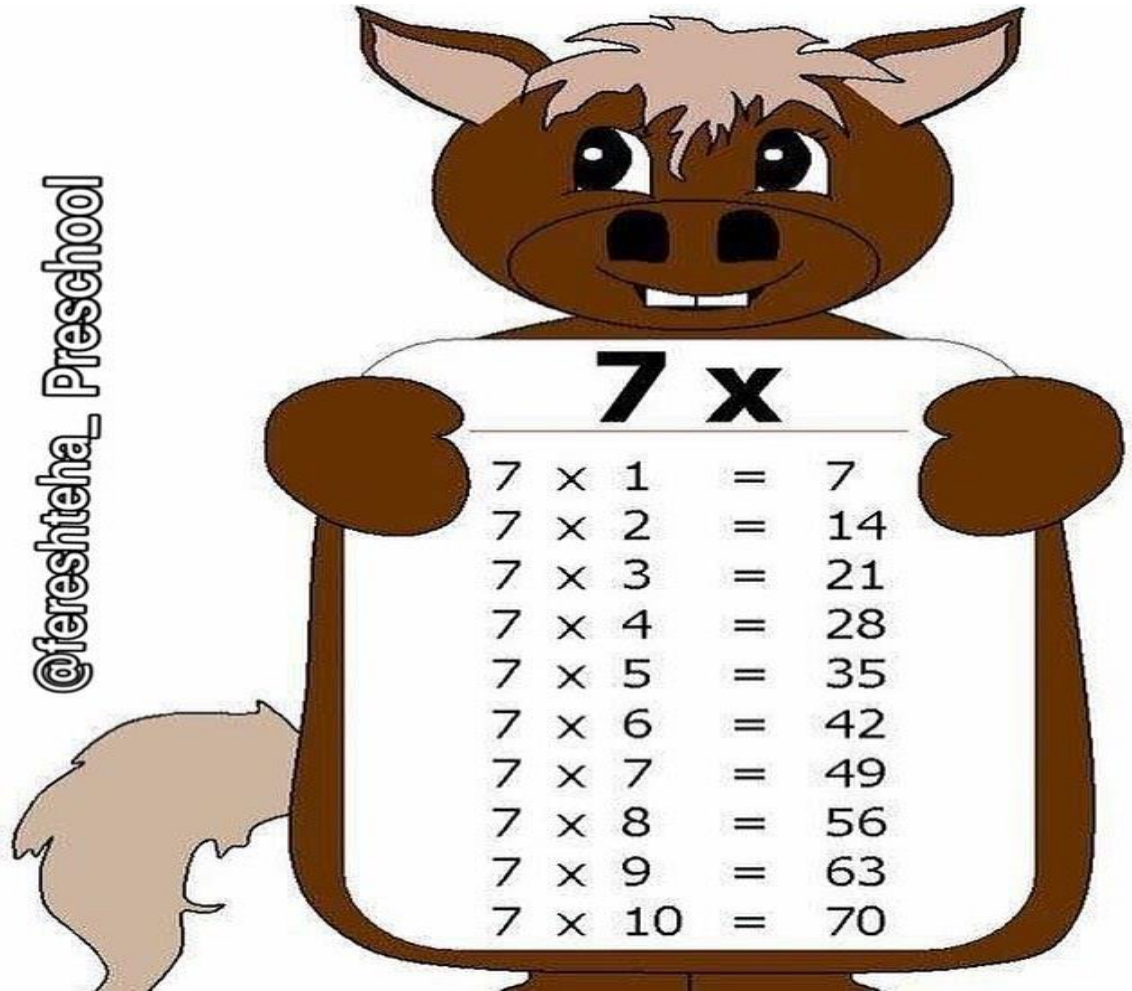
@fereshteha_ Preschool
7 x
7 x 1 = 7
7 x 2 = 14
7 x 3 = 21
7 x 4 = 28
7 x 5 = 35
7 x 6 = 42
7 x 7 = 49
7 x 8 = 56
7 x 9 = 63
7 x 10 = 70

جدول ضرب ٨

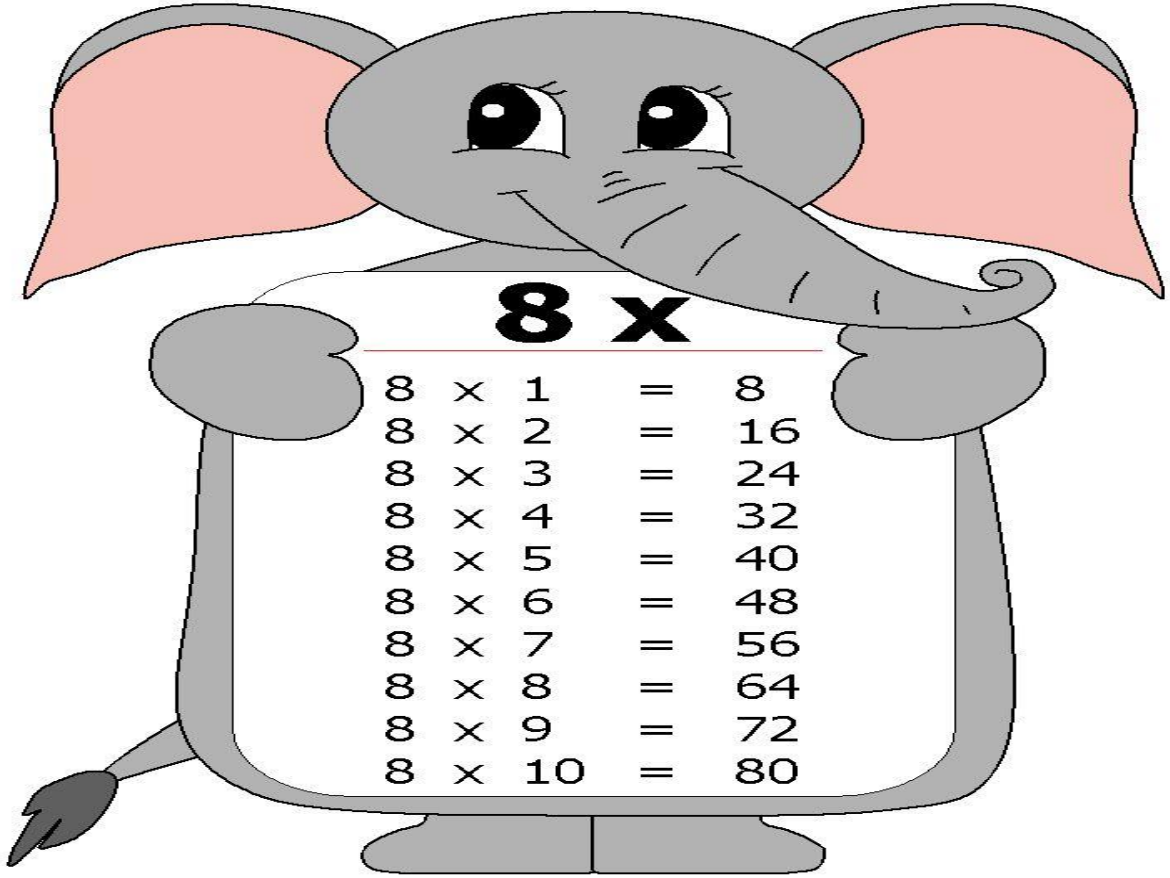
8 x
8 x 1 = 8
8 x 2 = 16
8 x 3 = 24
8 x 4 = 32
8 x 5 = 40
8 x 6 = 48
8 x 7 = 56
8 x 8 = 64
8 x 9 = 72
8 x 10 = 80

جدول ضرب ٩

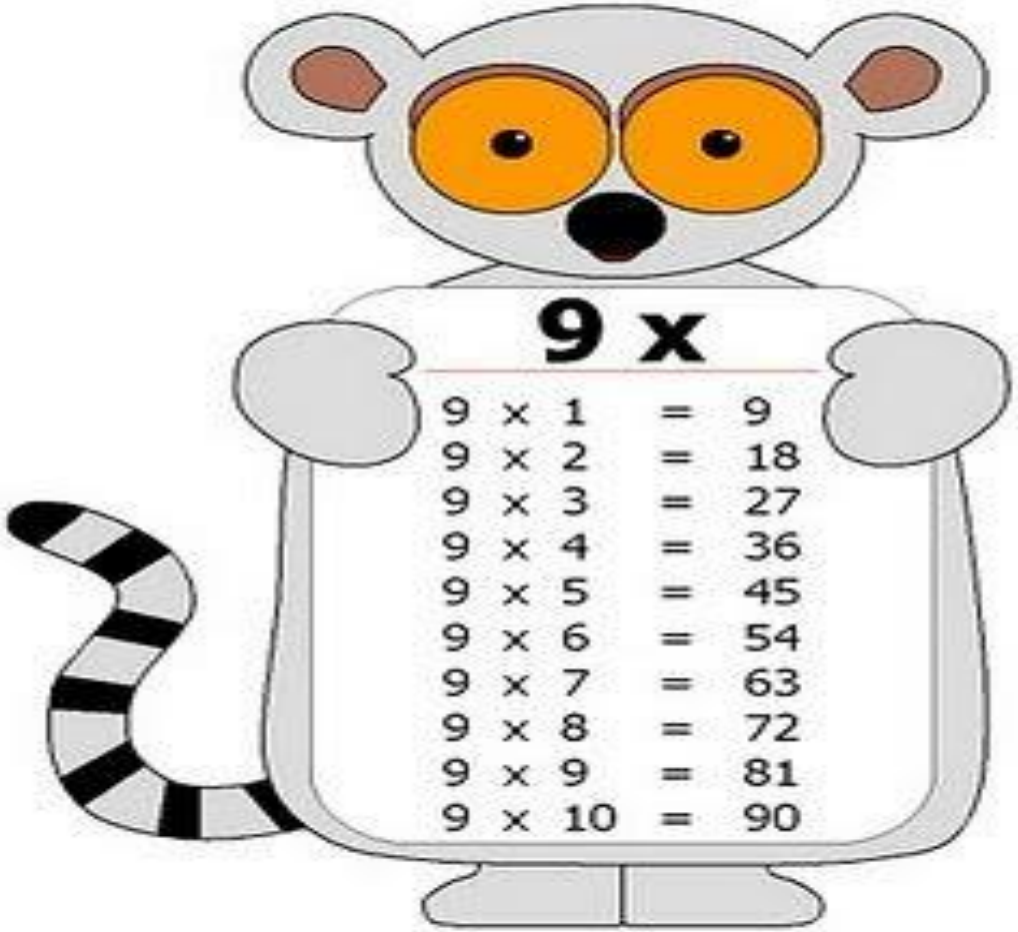
9 x
9 x 1 = 9
9 x 2 = 18
9 x 3 = 27
9 x 4 = 36
9 x 5 = 45
9 x 6 = 54
9 x 7 = 63
9 x 8 = 72
9 x 9 = 81
9 x 10 = 90

جدول ضرب ١٠

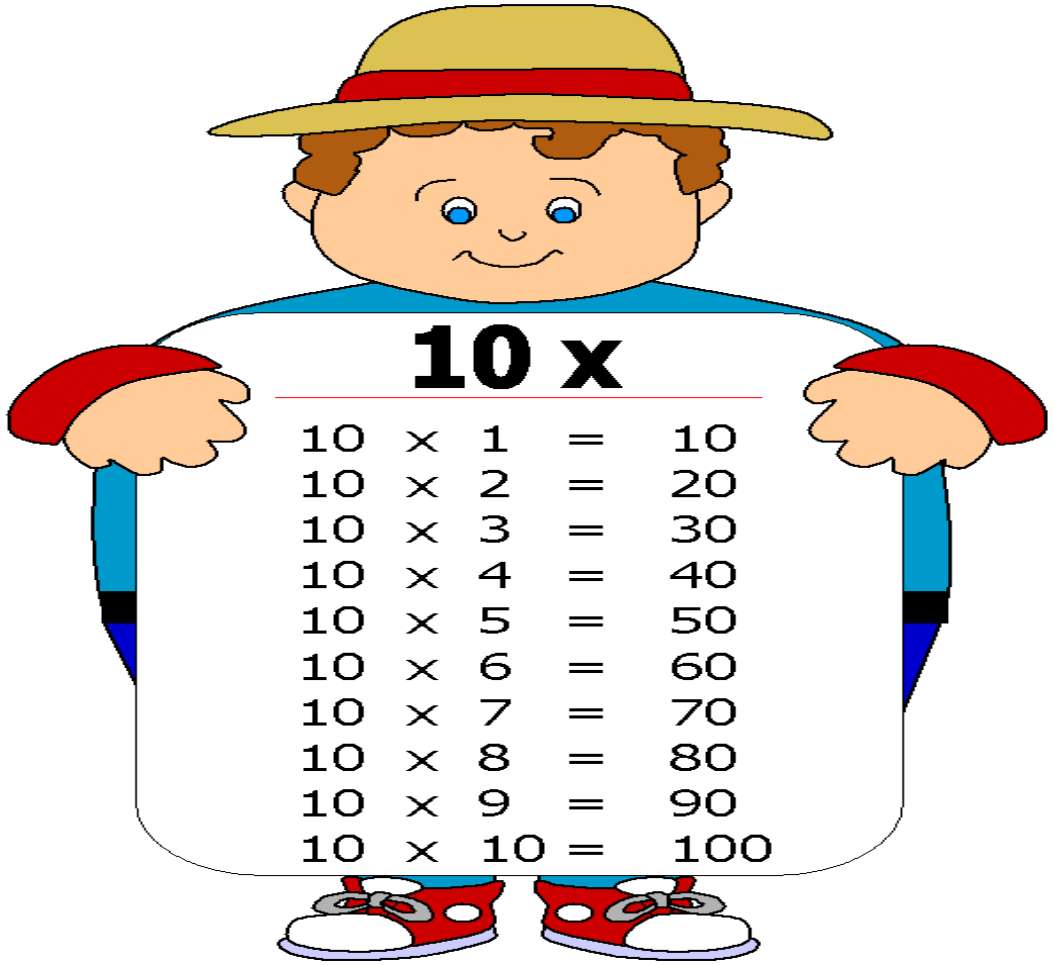
10 x
10 × 1 = 10
10 × 2 = 20
10 × 3 = 30
10 × 4 = 40
10 × 5 = 50
10 × 6 = 60
10 × 7 = 70
10 × 8 = 80
10 × 9 = 90
10 × 10 = 100

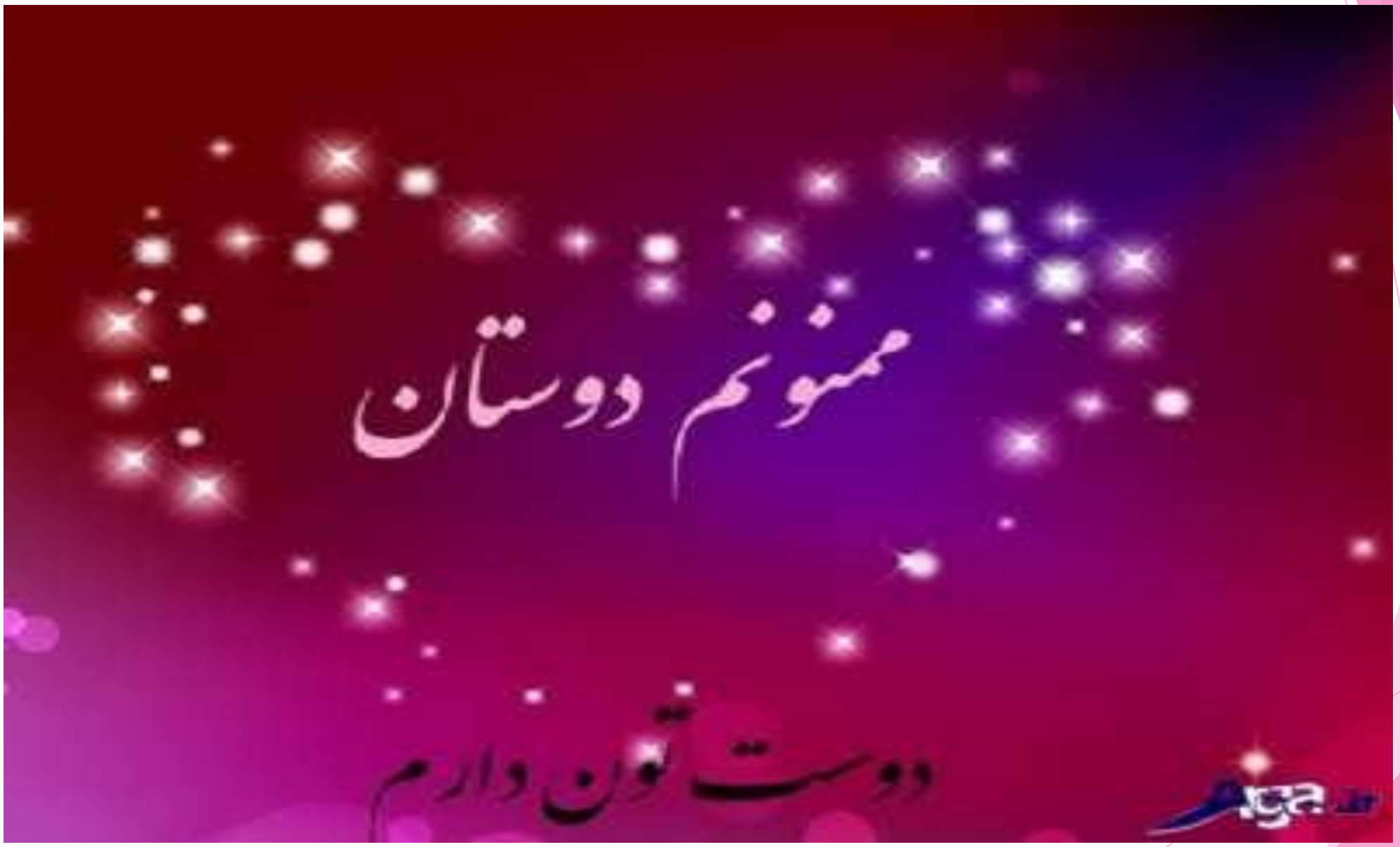
ممنونم دوستان
دوست تون دارم